Pod wodą - Poszukiwanie skarbu - Dodawanie do 10

Czy potrafisz odnaleźć wszystkie brakujące obrazki? Musisz znaleźć dwie karty z każdym zdjęciem na nich.

	Ile jest obrazków na pierwszej karcie?		Ile jest obrazków na drugiej karcie?		Ile jest łącznie obrazków?
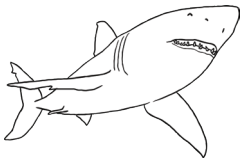		+		=	
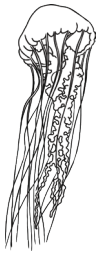		+		=	
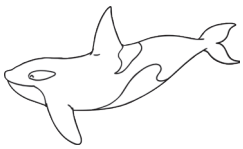		+		=	
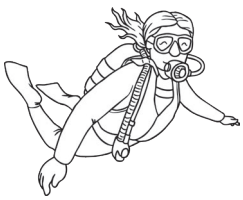		+		=	

Pod wodą - Poszukiwanie skarbu - Dodawanie do 10

Czy potrafisz odnaleźć wszystkie brakujące obrazki? Musisz znaleźć dwie karty z każdym zdjęciem na nich.

	Ile jest obrazków na pierwszej karcie?		Ile jest obrazków na drugiej karcie?		Ile jest łącznie obrazków?
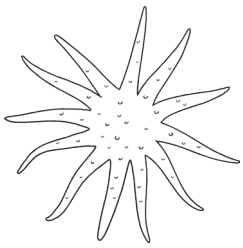		+		=	
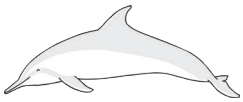		+		=	
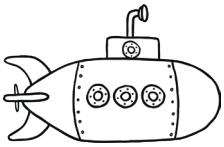		+		=	
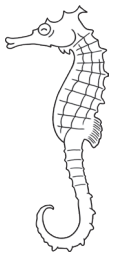		+		=	

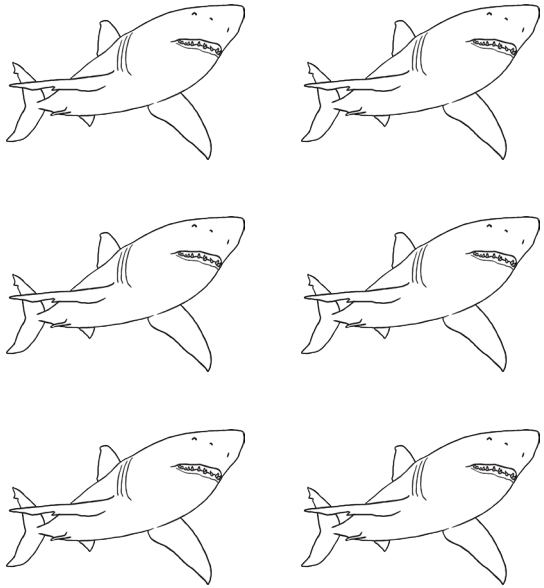

twinkl.com

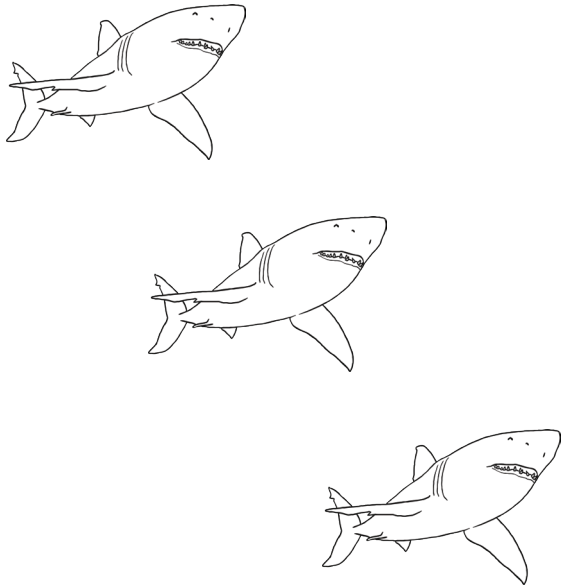

twinkl.com

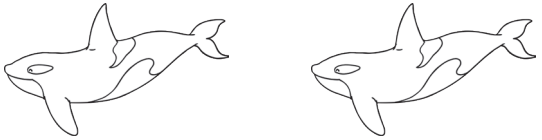

twinkl.com

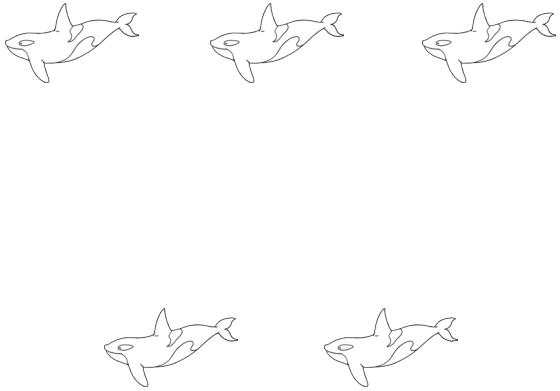

twinkl.com

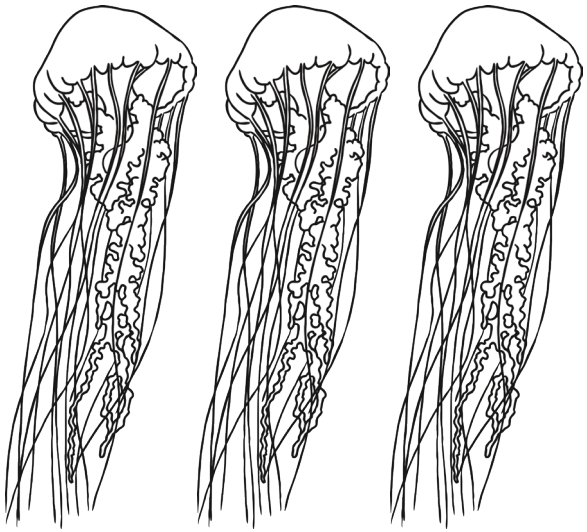

twinkl.com

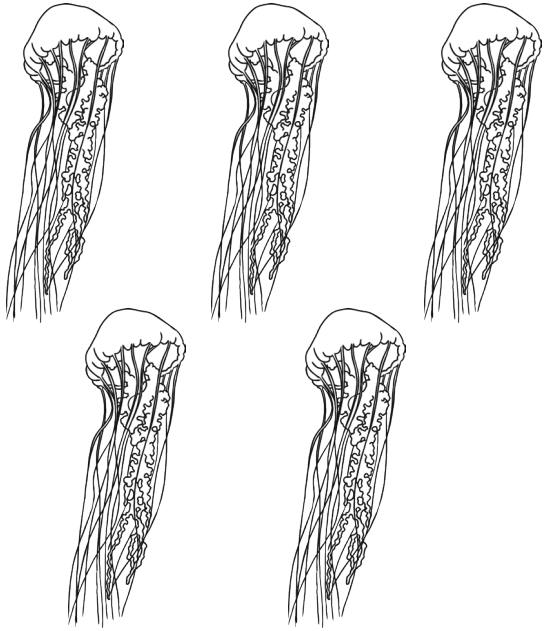

twinkl.com

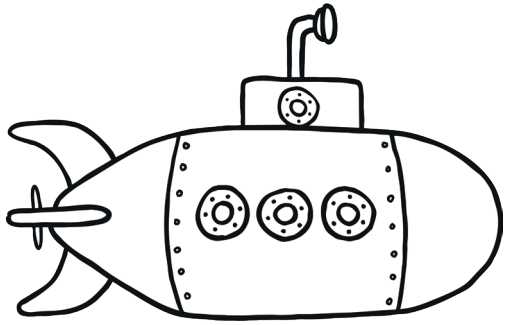

twinkl.com

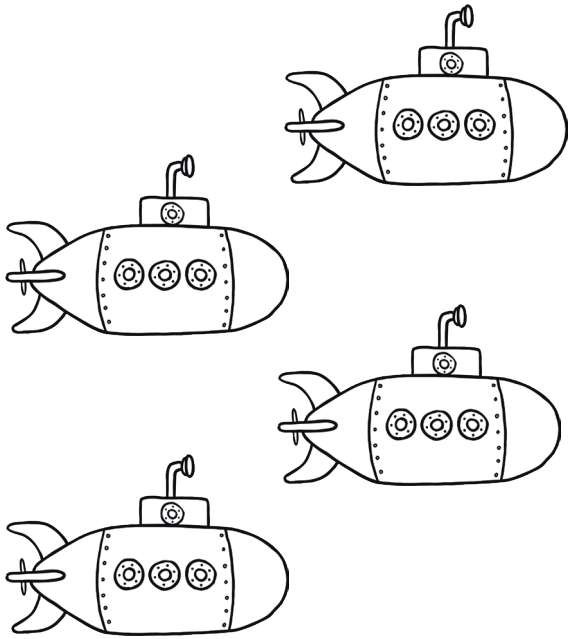

twinkl.com

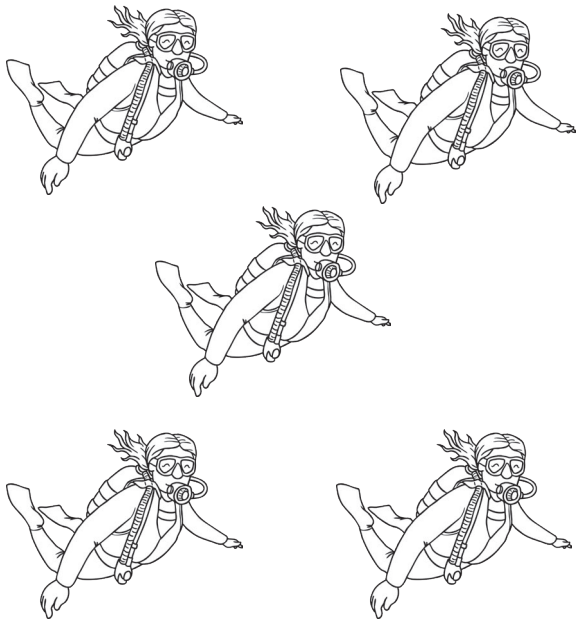

twinkl.com

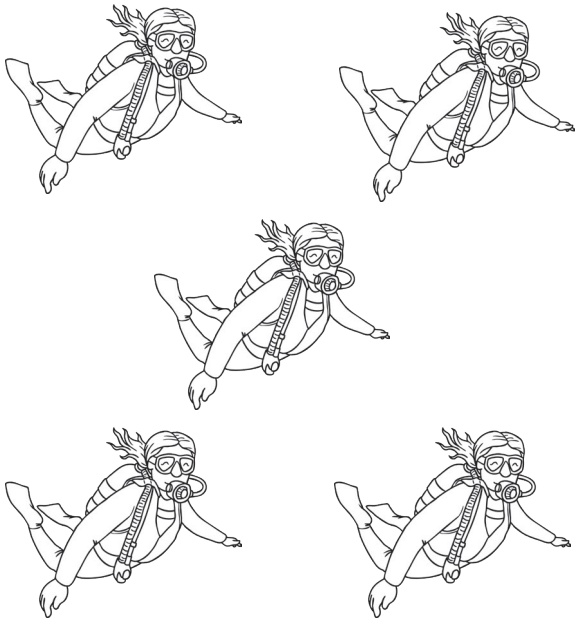

twinkl.com

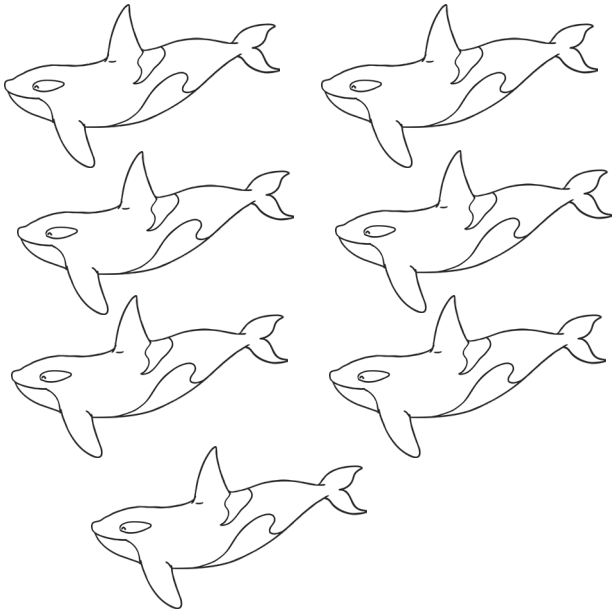

twinkl.com

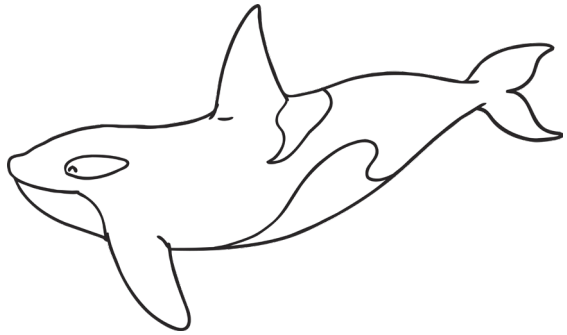

twinkl.com

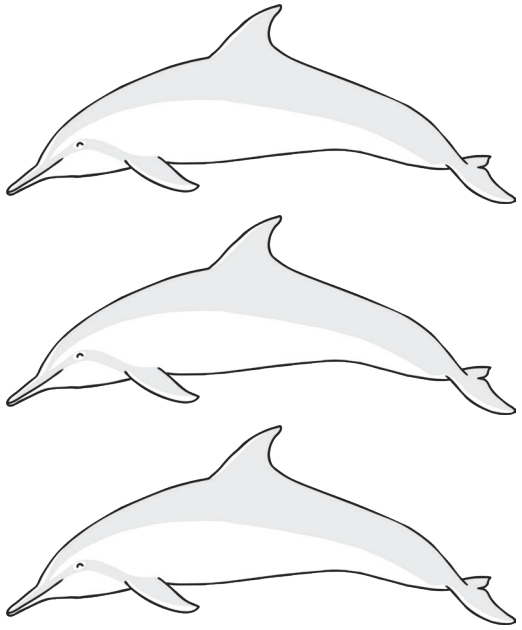

twinkl.com

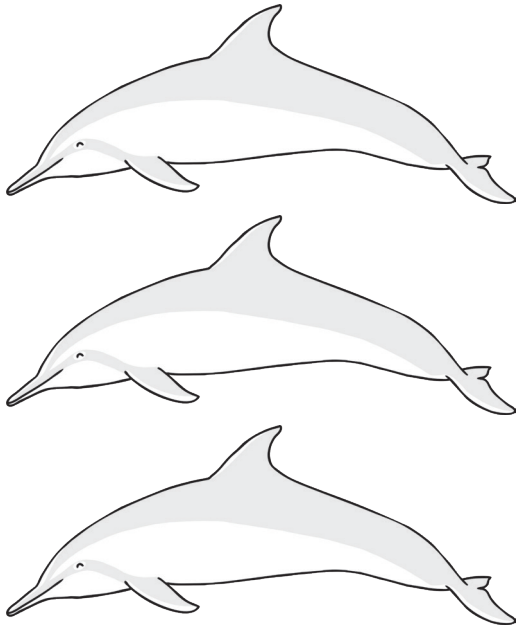

twinkl.com

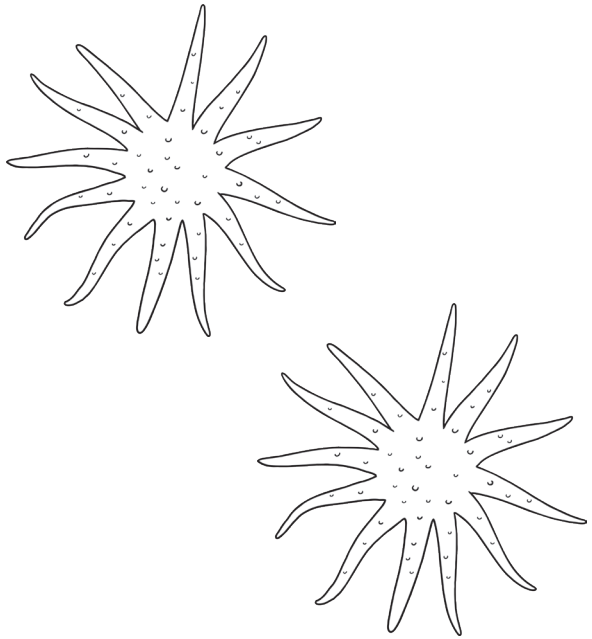

twinkl.com

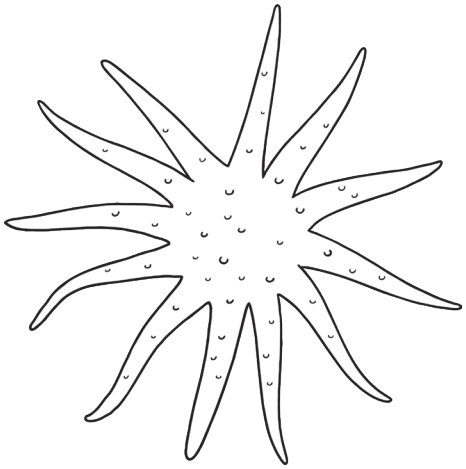

twinkl.com